



# じこくと時間

## とけいを見て答えましょう2 (2)


ねん  
年

くみ  
組

なまえ  
名前


つぎの時間は 何分ですか。

1




こた  
答え

2




こた  
答え

3



こた  
答え

4



こた  
答え